# Corrigé : Devoir Maison n°5

Exercice 1

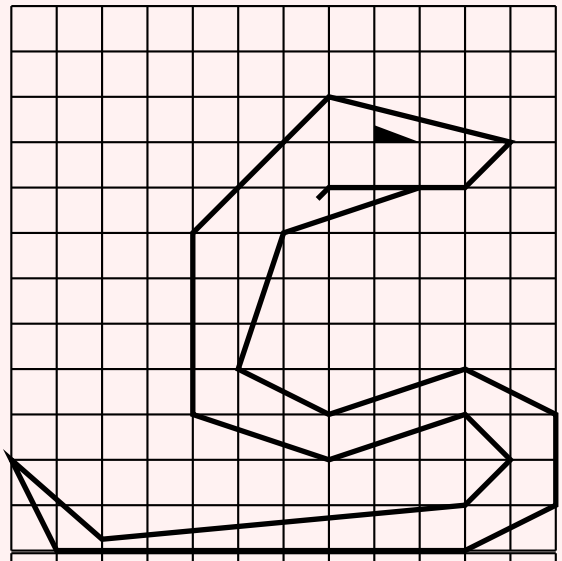

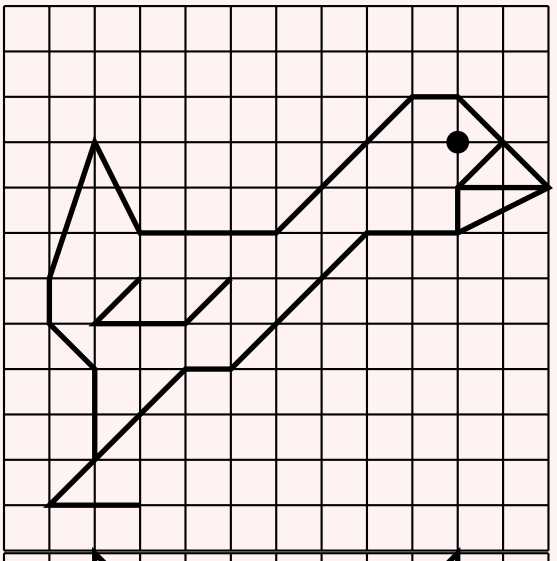

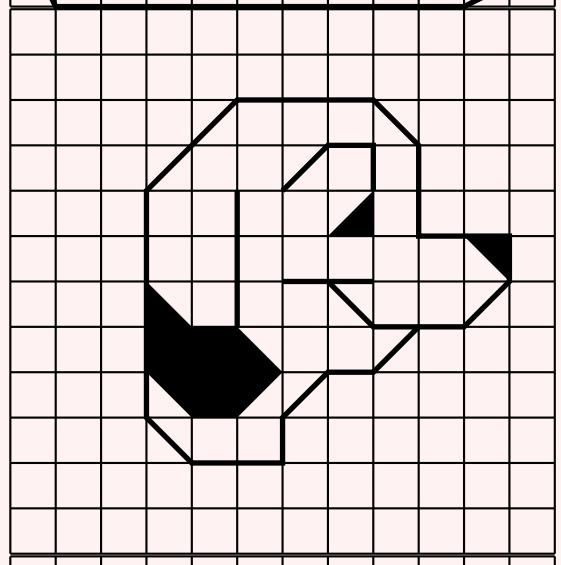

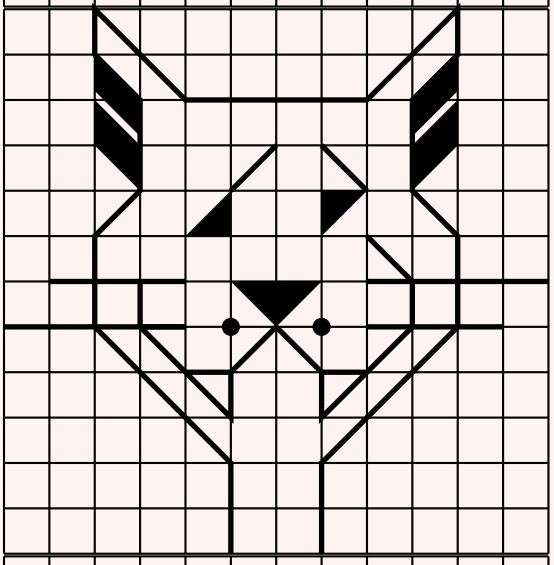

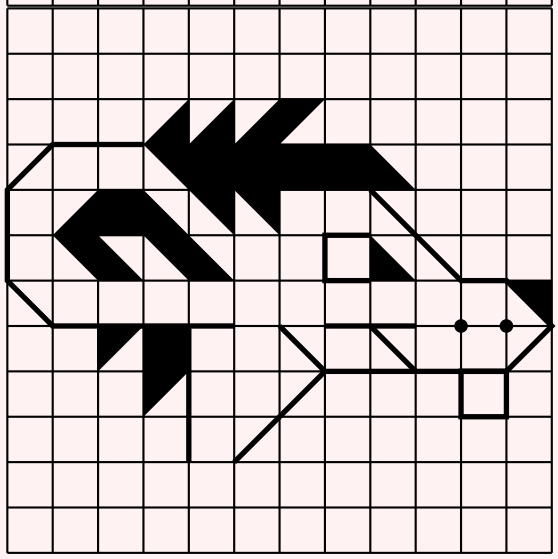

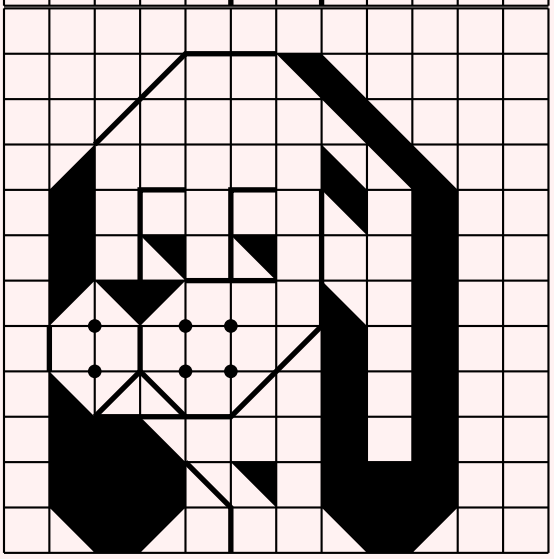

Exercice 2

Voici les appréciations d'un professeur sur les élèves de la classe de 6e3.

| **Appréciation** | **Nombre d'élèves** |
|---|---|
| Très bien | 4 |
| Bien | 8 |
| Moyen | 9 |
| Insuffisant | 5 |
| Très insuffisant | 2 |

1. Il y a 28 élèves dans cette classe. En effet, $4+8+9+5+2=28$.
2.

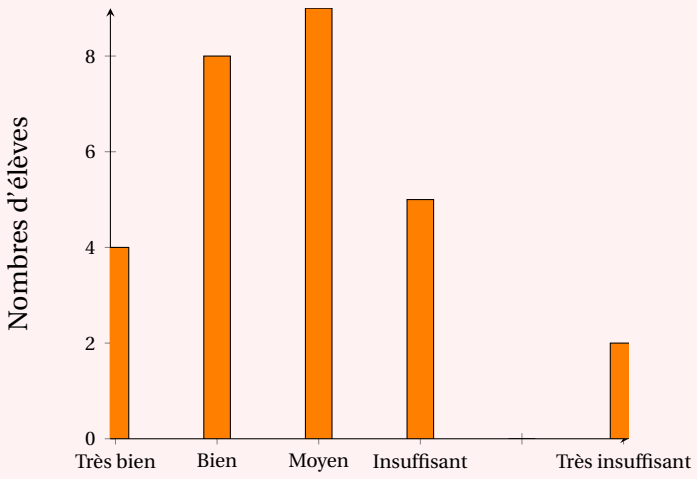

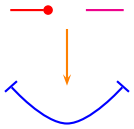

Voici un diagramme en bâtons.